Rectangle, parallélogramme et triangles

Nom : _____

✓ crayon rouge et crayon vert
✓ règle

1. a) Trace, sur chacun des quadrilatères ci-dessous, la base à l'aide d'un crayon vert et la hauteur à l'aide d'un crayon rouge.

   b) Calcule le périmètre et l'aire de chaque figure.

Rectangle	Périmètre
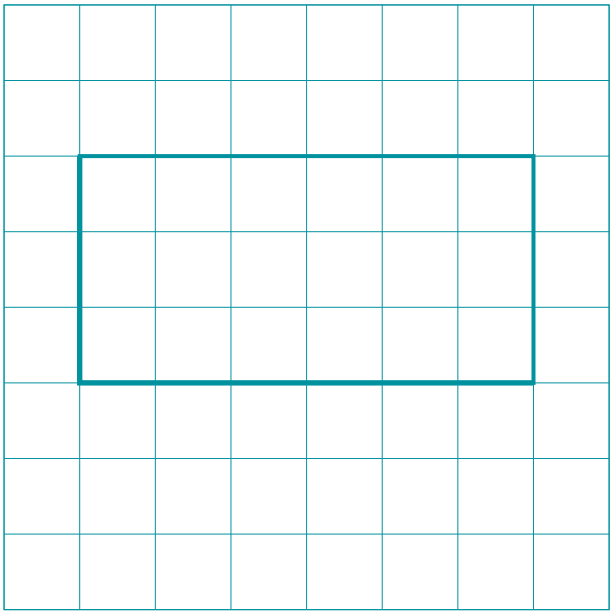	
	Aire

Parallélogramme	Périmètre
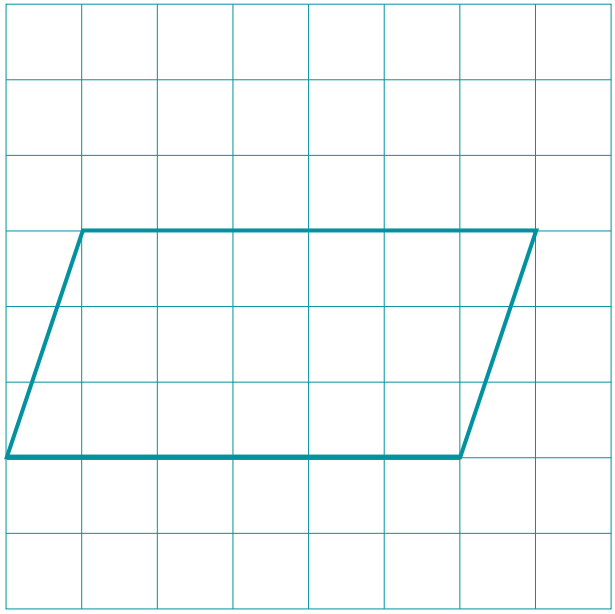	
	Aire

© CFORP

2. a) Trace, sur chacun des triangles ci-dessous, la base à l'aide d'un crayon vert et la hauteur à l'aide d'un crayon rouge.

b) Calcule le périmètre et l'aire de chaque triangle.

Triangle 1	Périmètre
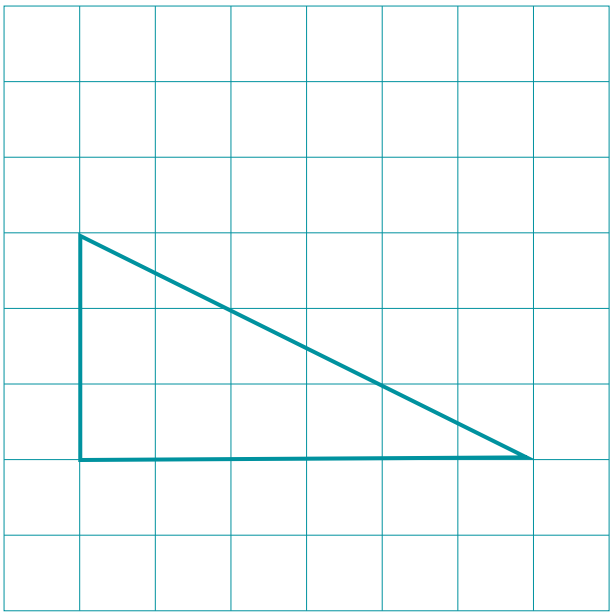	
	Aire

Triangle 2	Périmètre
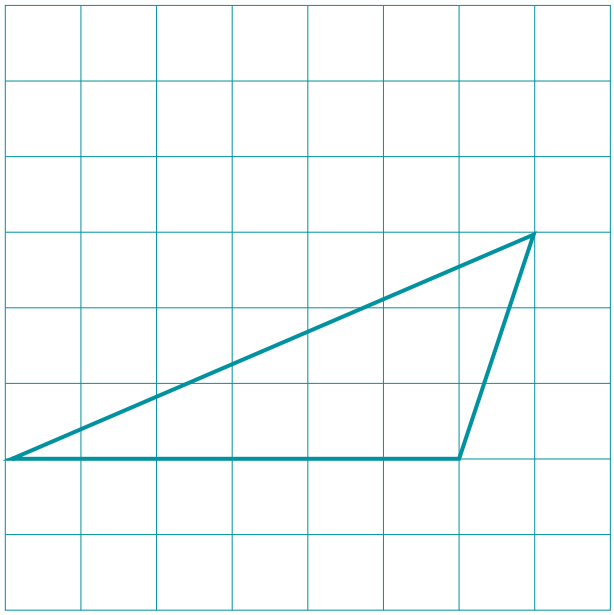	
	Aire

© CFORP

CORRIGÉ