Des propriétés pour chaque solide

Nom : _____

1. Remplis le tableau en cochant les cases appropriées.

Solide	Surface	Face	Arête	Sommet
Prisme à base carrée 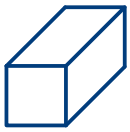				
Prisme à base rectangulaire 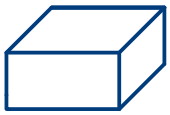				
Cône 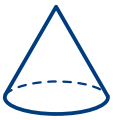				
Sphère 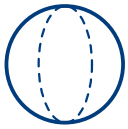				
Cube 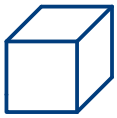				
Pyramide 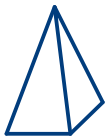				
Cylindre 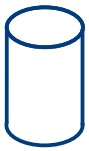				

Des propriétés pour chaque solide – Corrigé

1. Remplis le tableau en cochant les cases appropriées.

Solide	Surface	Face	Arête	Sommet
Prisme à base carrée 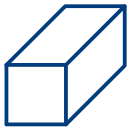		✓	✓	✓
Prisme à base rectangulaire 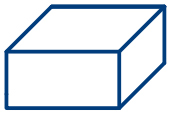		✓	✓	✓
Cône 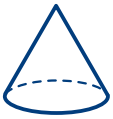	✓			✓
Sphère 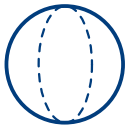	✓			
Cube 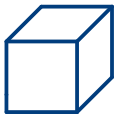		✓	✓	✓
Pyramide 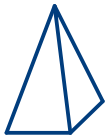		✓	✓	✓
Cylindre 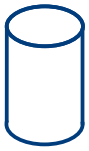	✓	✓		